YAPIYOR MUYUM?

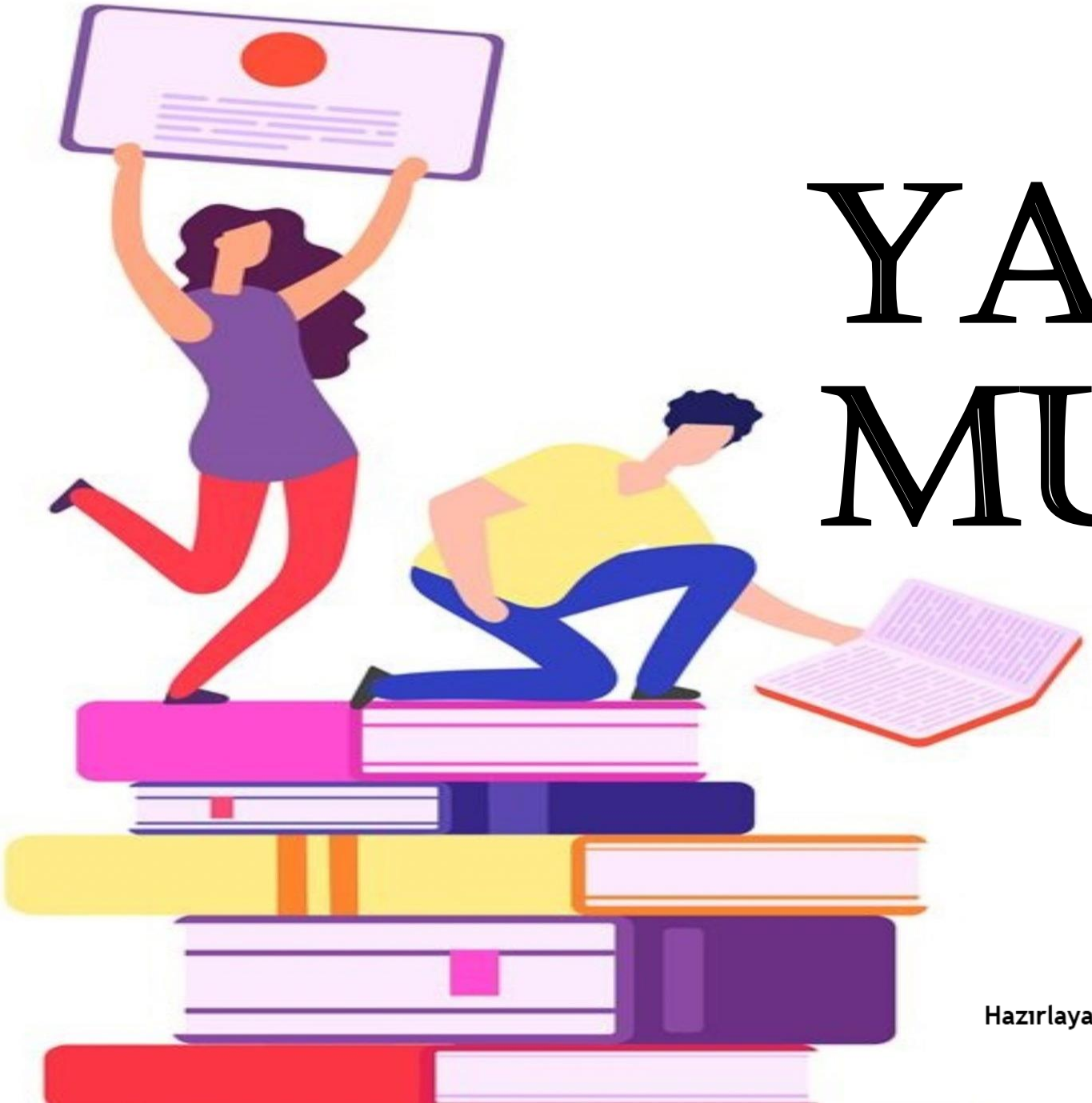

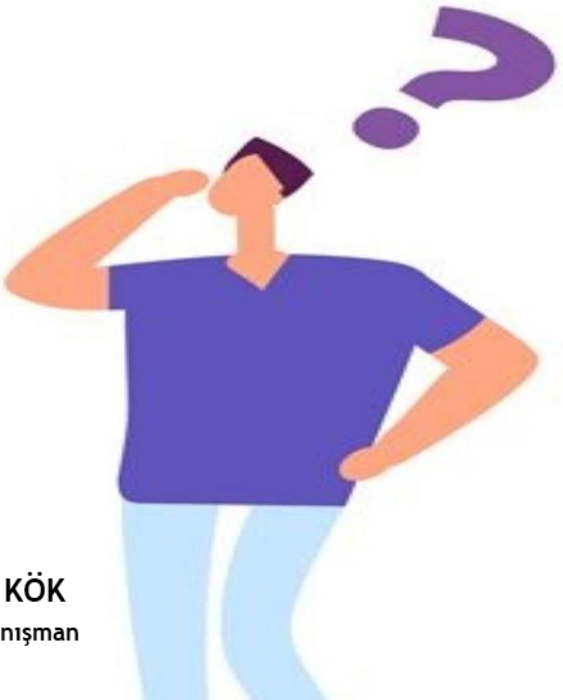

Hazırlayan: Mertcan KÖK
Psikolojik Danışman

ETKINLIK:

Öğrenciler sıra halinde, slaytlardaki cümleleri okuyup EVET/HAYIR şeklinde cevaplayacak

NOT 1: Her slayta sadece o slaytı okuyan öğrenci cevap verecek.

NOT 2: Etkinliğe her öğrenci katılacak.

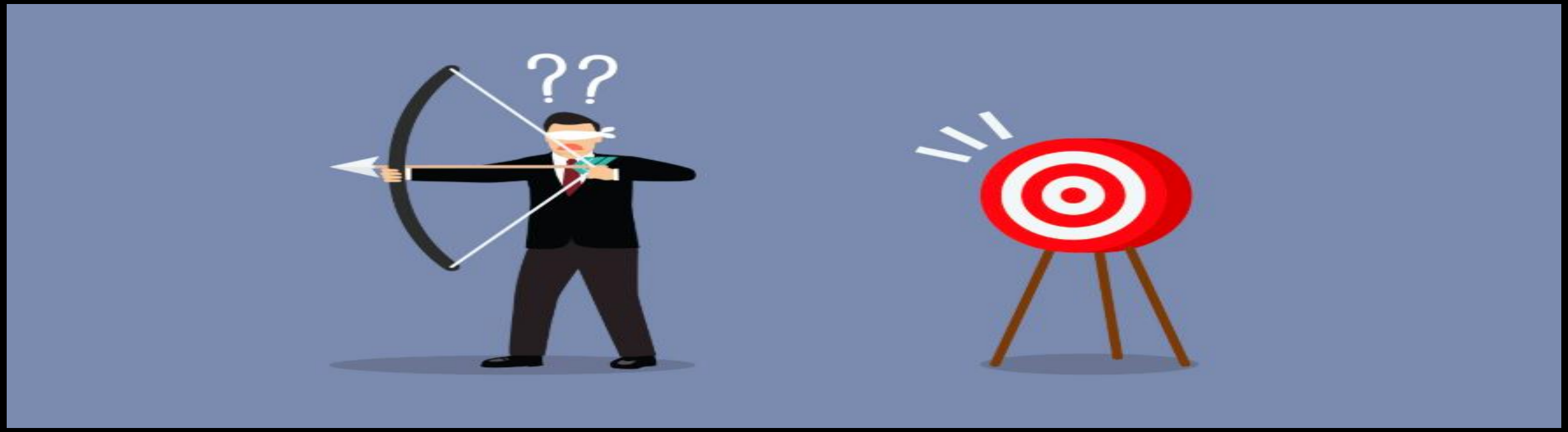

Zamanı verimli kullanmak için kısa, orta ve uzun dönemli hedefler belirlemem lazım,

YAPIYOR MUYUM?

EVET

HAYIR

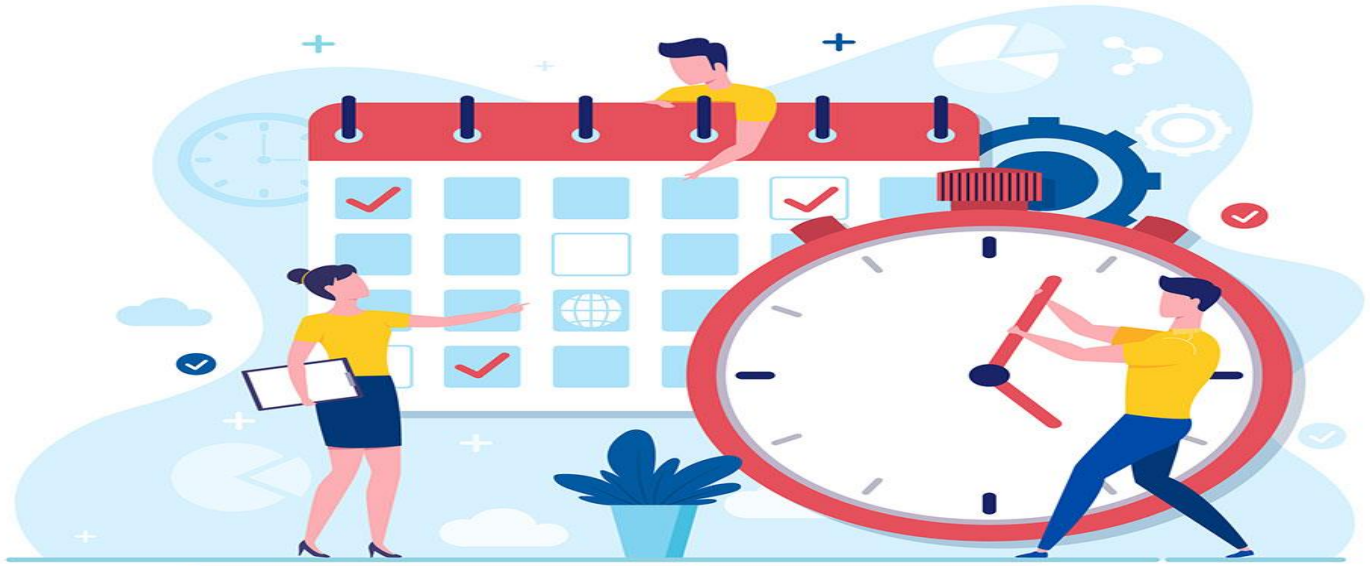

Hedeflerimi gerçekleştirmek için her gün belirli zaman ayırmam ve ayırdığım bu zamana uymam lazım,

YAPIYOR MUYUM?

EVET

HAYIR

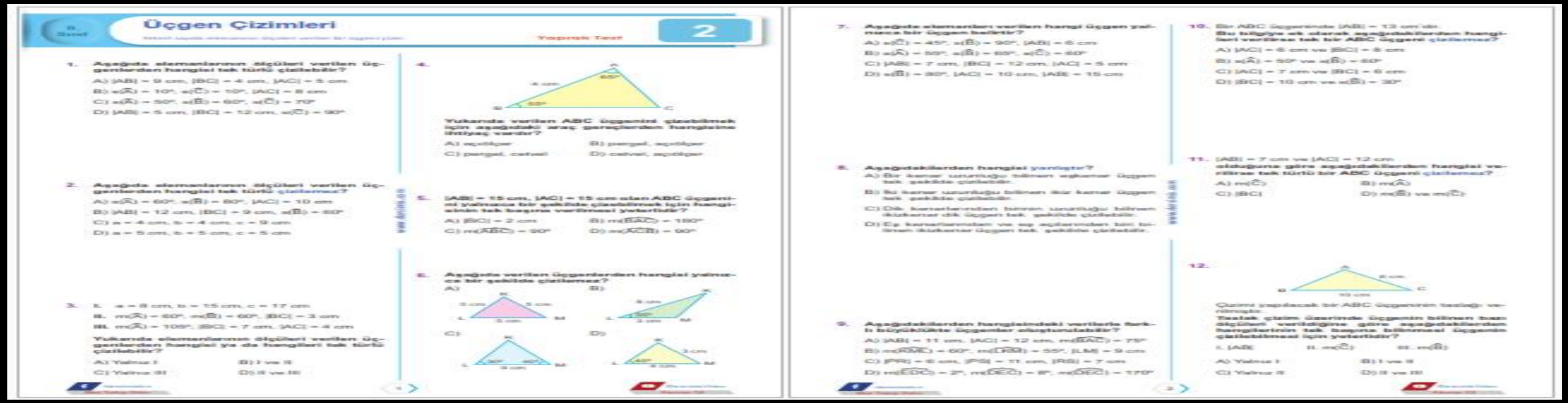

Temel derslerden her biri için test kitabı almam lazım,

YAPIYOR MUYUM?

EVET

HAYIR

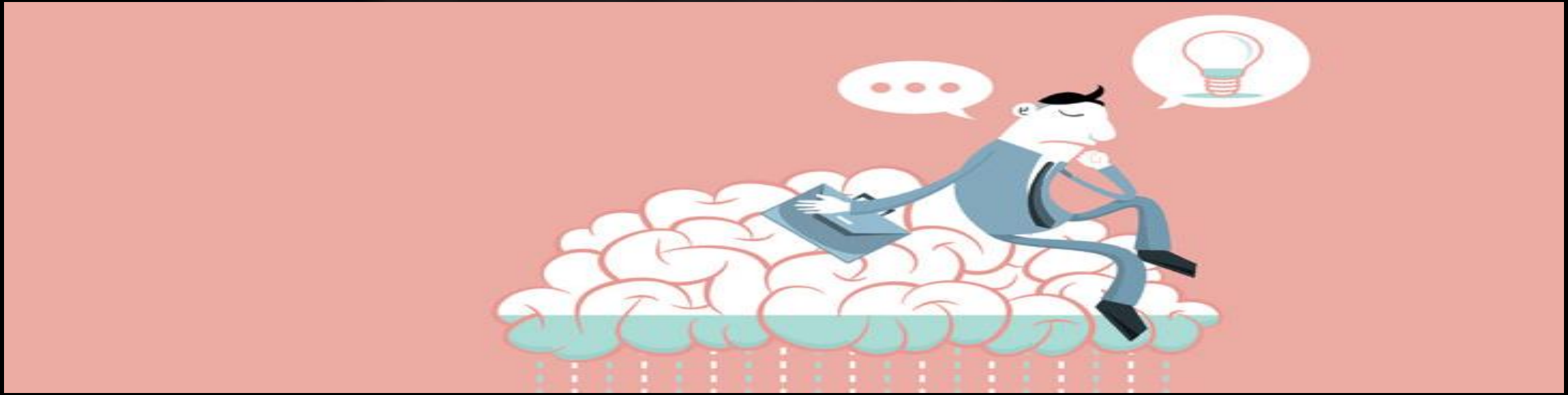

Ders çalışırken belirli aralıklarla 10 dakikalık molalar vermem lazım,

YAPIYOR MUYUM?

EVET

HAYIR

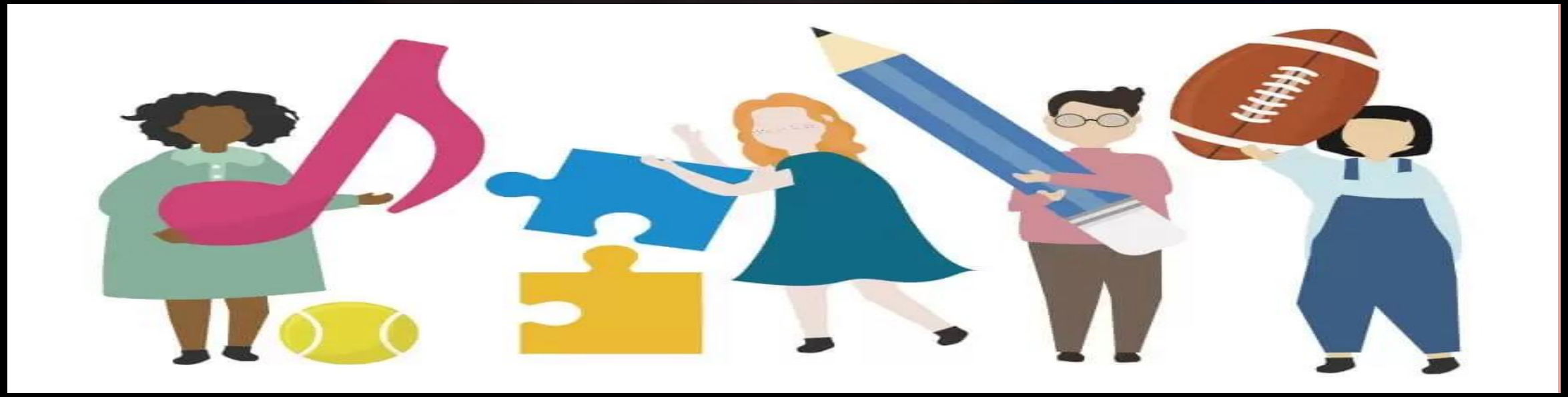

Çalışma planımda derslerimi aksatmayacak şekilde sosyal ve kültürel faaliyetlere yer vermem lazım,

YAPIYOR MUYUM?

EVET

HAYIR

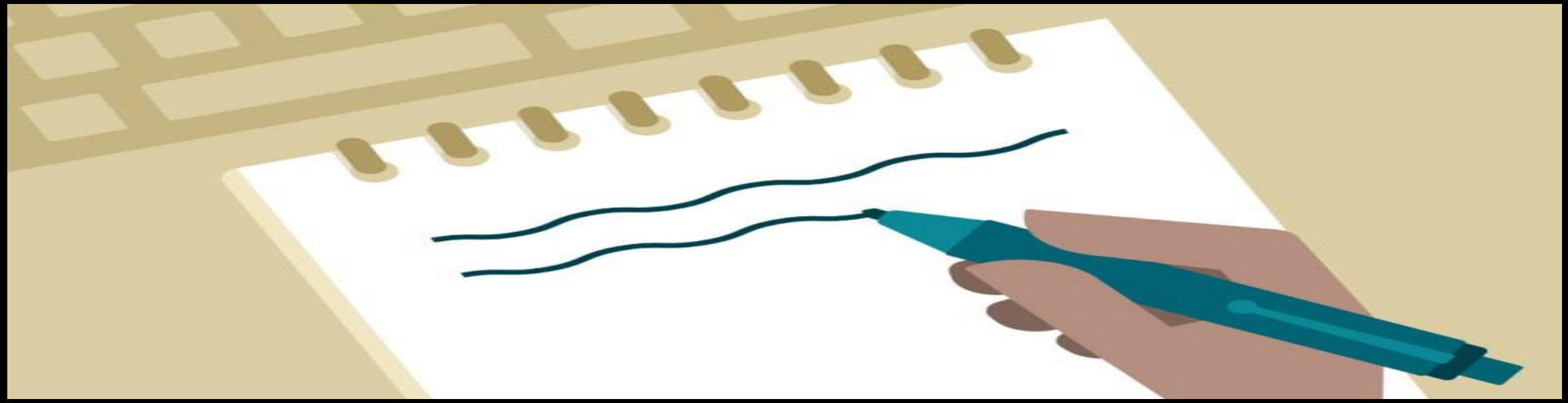

Derste not tutmam lazım,

YAPIYOR MUYUM?

EVET

HAYIR

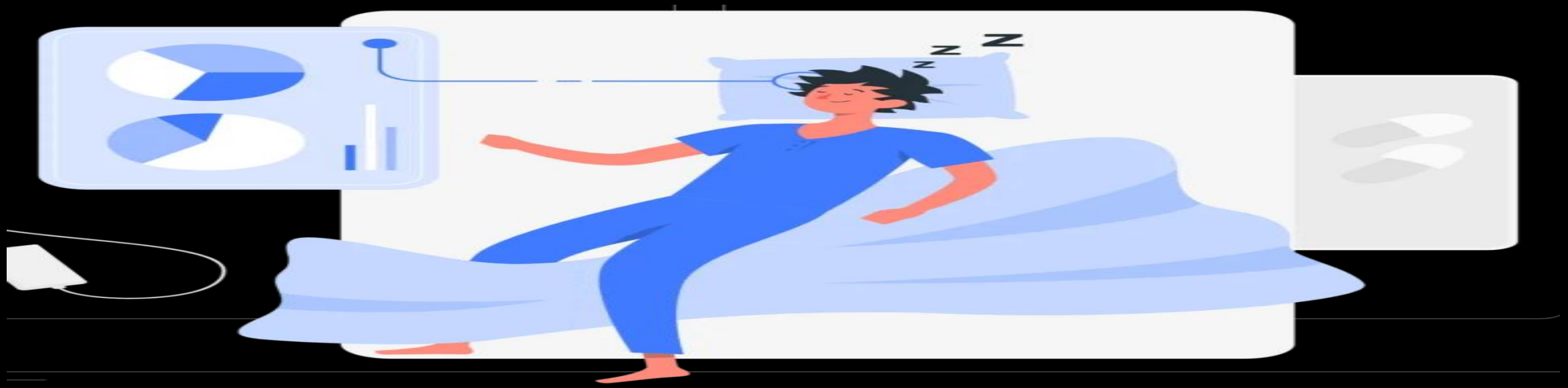

Çalışma saatlerimi kendimi dinlenmiş hissettiğim zamanlara göre planlamam lazım,

YAPIYOR MUYUM?

EVET

HAYIR

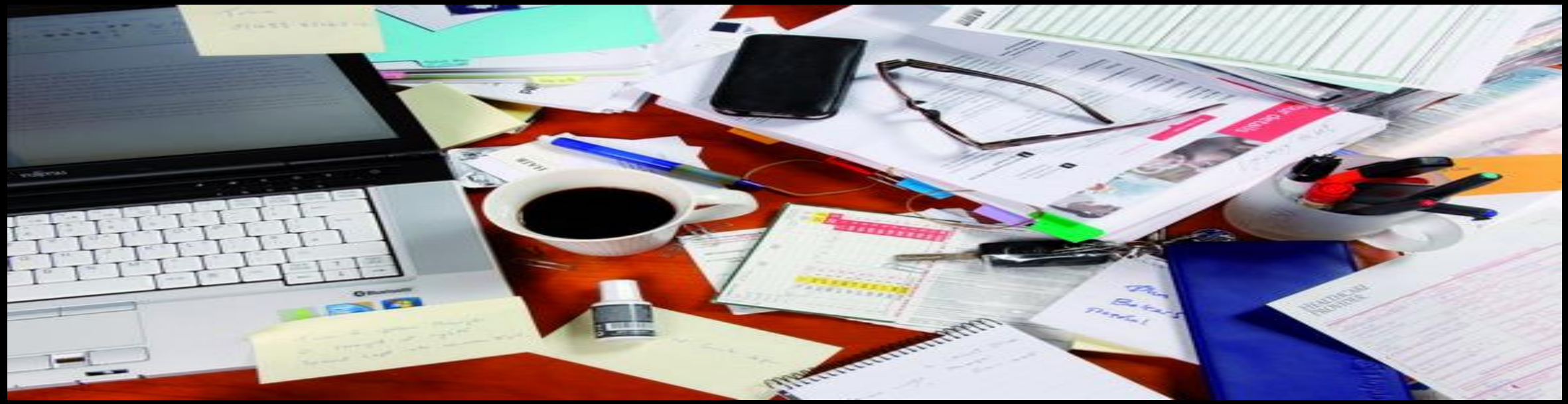

Çalışma masamda, öğreneceğim konu dışındaki materyalleri kaldırmam lazım,

YAPIYOR MUYUM?

EVET

HAYIR

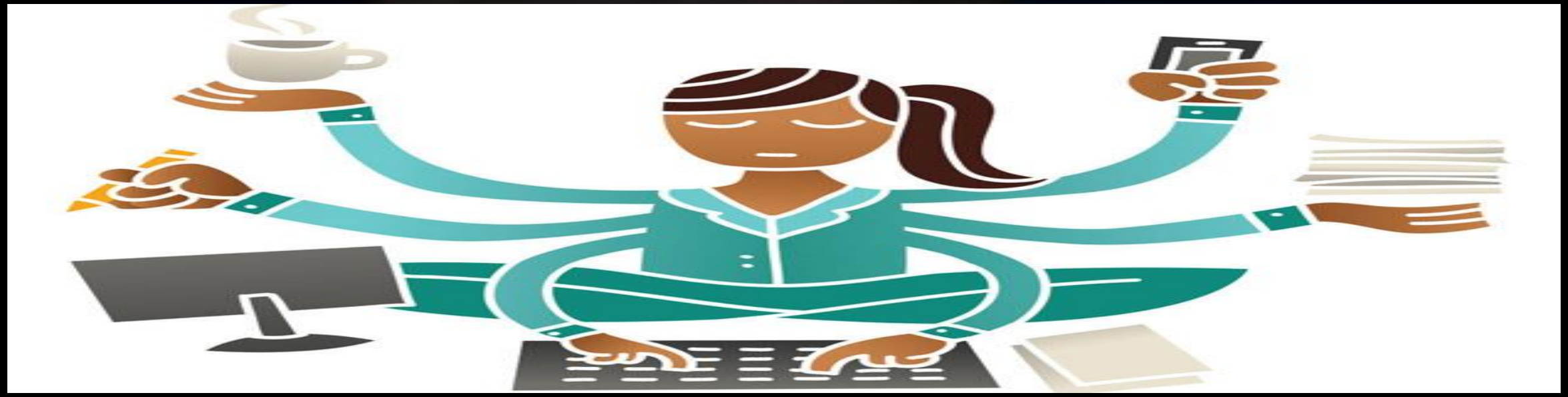

Aynı anda birden fazla iş yapmak yerine bunlardan birini seçip ona odaklanmam lazım,

YAPIYOR MUYUM?

EVET

HAYIR

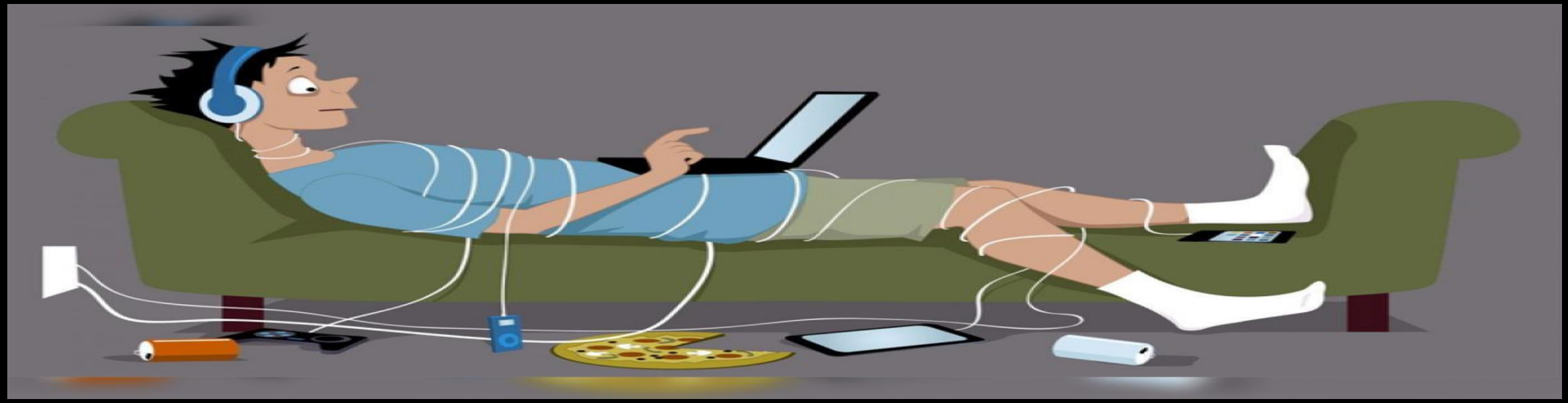

Teknolojik aletlere (TV, bilgisayar, telefon vb.) ayırdığım zamanı kısıtlamam lazım,

YAPIYOR MUYUM?

EVET

HAYIR

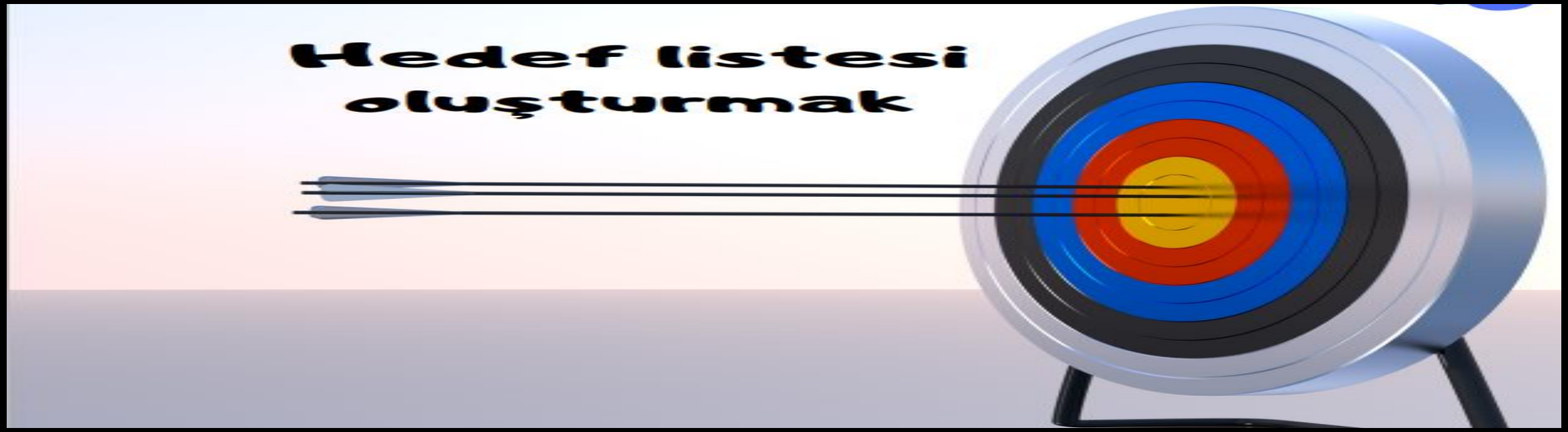

Belirlediğim hedeflerimi unutmamak için, her zaman göreceğim bir yere koymam lazım,

YAPIYOR MUYUM?

EVET

HAYIR

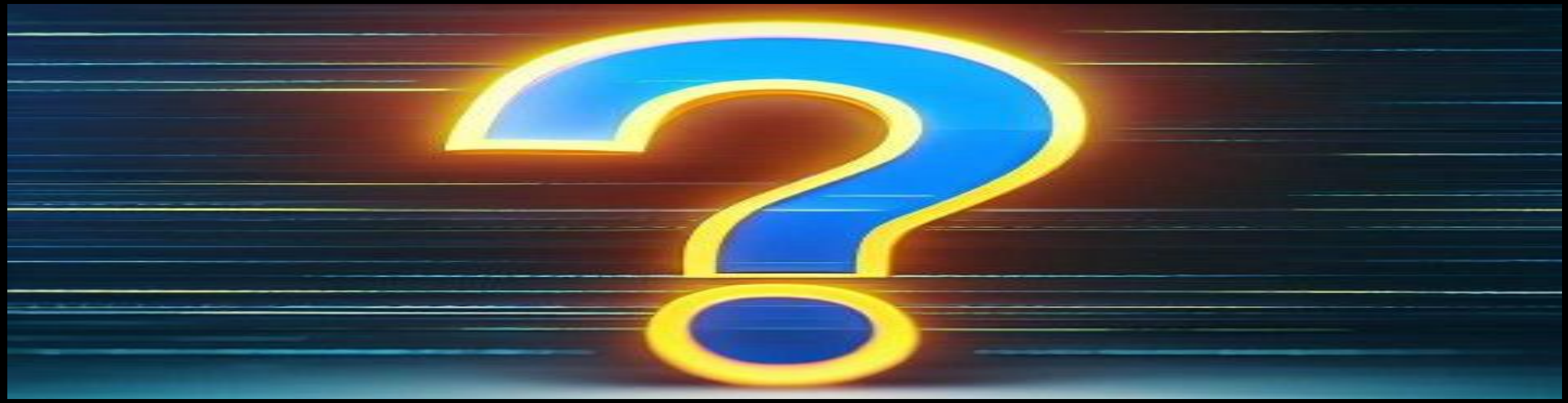

Ders dinlerken veya çalışırken konuya ait ana fikirleri anlamaya çalışmam lazım,

YAPIYOR MUYUM?

EVET

HAYIR

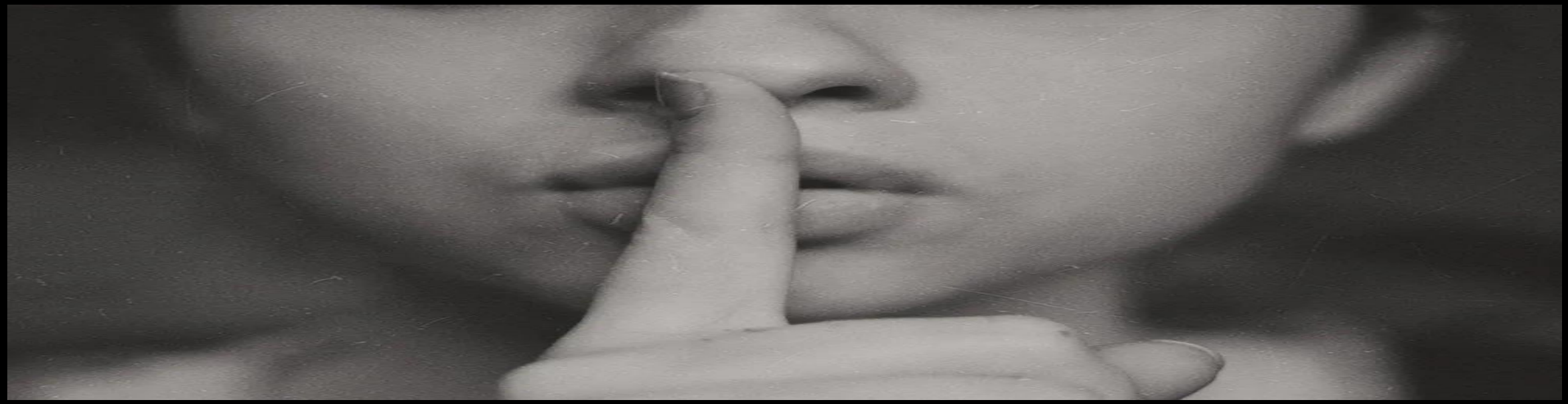

Çalışma ortamımın sessiz sakin olmasına dikkat etmem lazım,

YAPIYOR MUYUM?

EVET

HAYIR

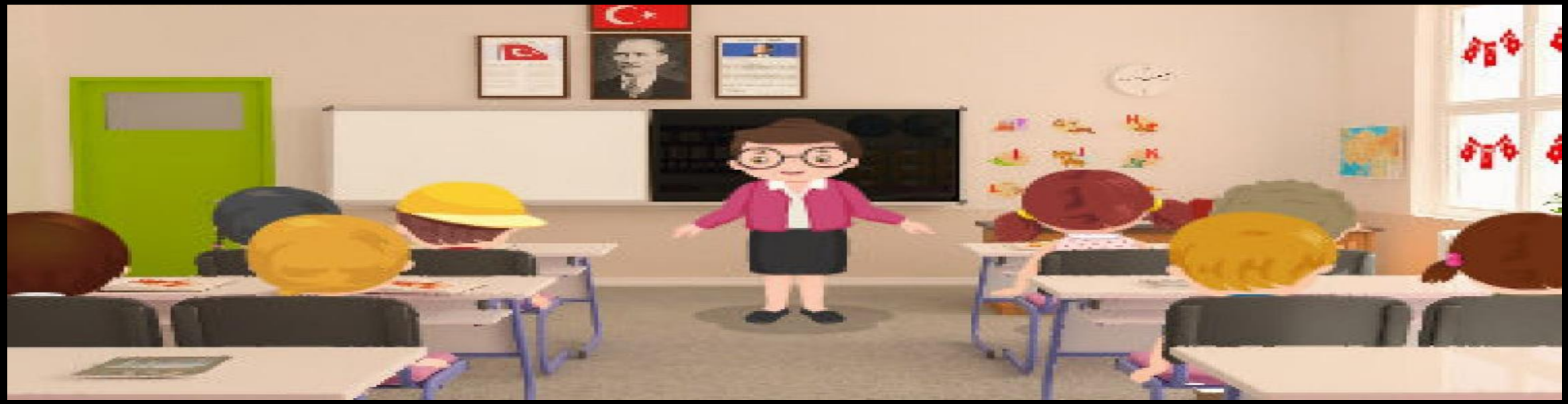

Ders dinlerken öğretmenin özellikle üzerinde durduğu noktalara dikkat etmem lazım,

YAPIYOR MUYUM?

EVET

HAYIR

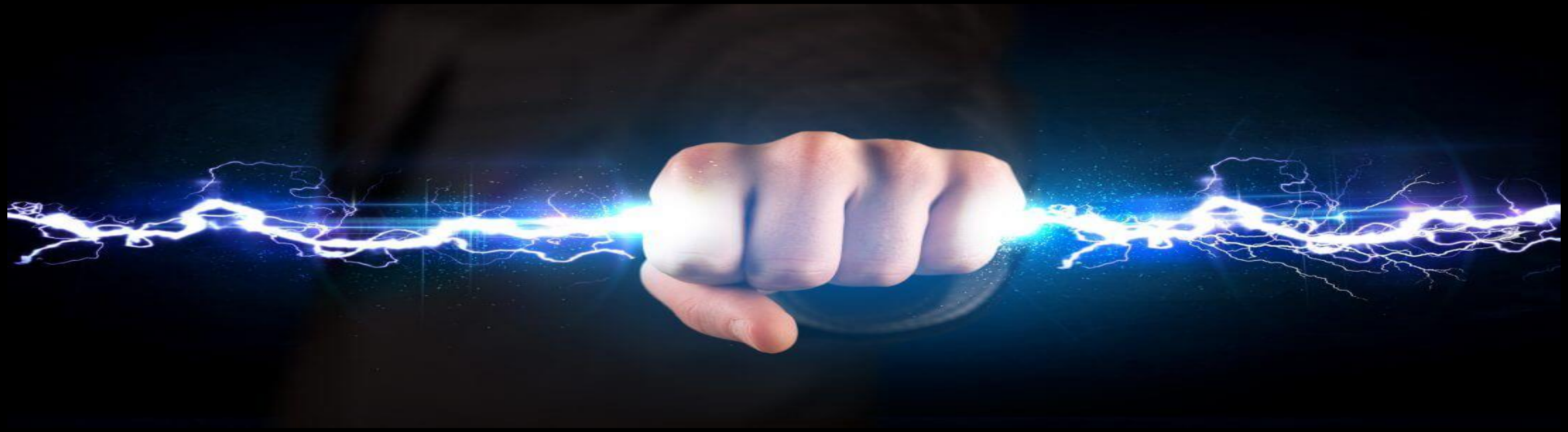

Başarılı olmak için enerjimi okul ile ilgili hedeflerim doğrultusunda kullanmam lazım,

YAPIYOR MUYUM?

EVET

HAYIR

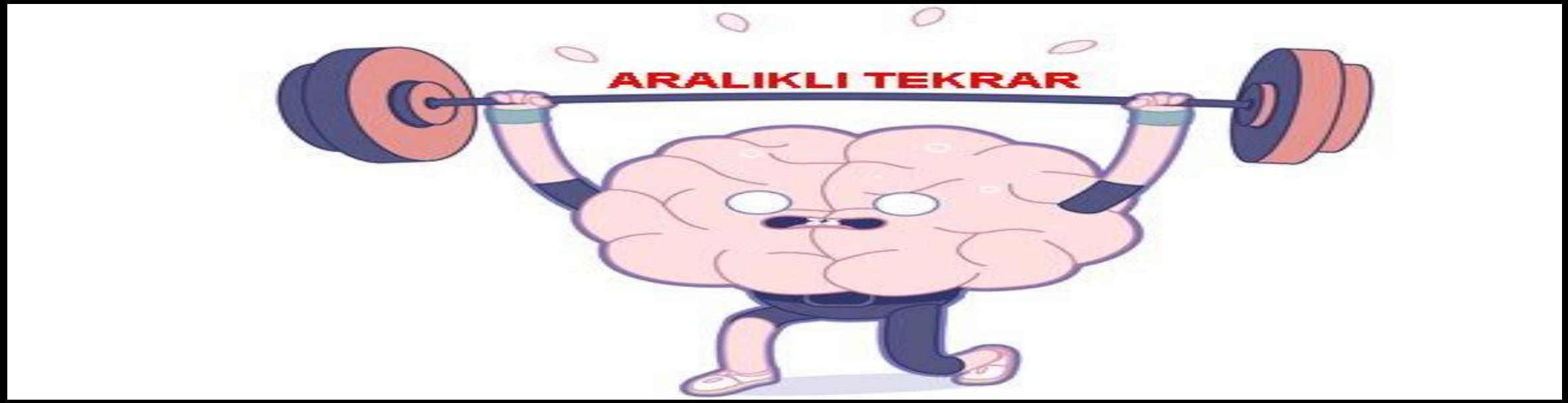

Öğrendiklerimi unutmamak için günlük, haftalık, aylık tekrar yapmam lazım,

YAPIYOR MUYUM?

EVET

HAYIR

YouTube

Konuyla ilgili youtube üzerinden ders anlatım videoları izlemem lazım,

YAPIYOR MUYUM?

EVET

HAYIR

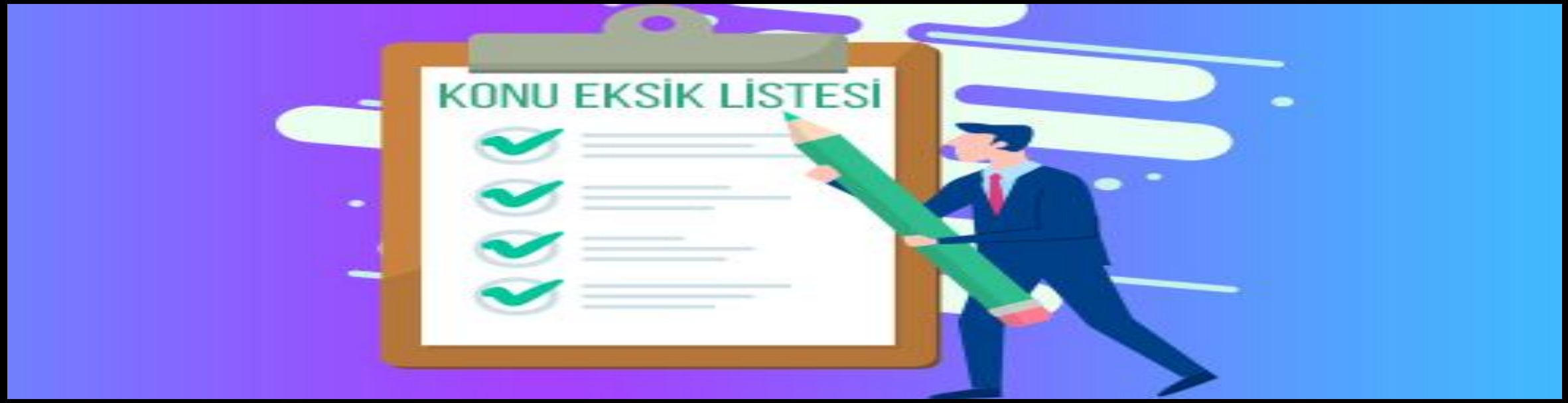

Anlamadığım konularda soru sormam, eksik bulduğum yerleri tamamlayarak derse katılmam lazım,

YAPIYOR MUYUM?

EVET

HAYIR

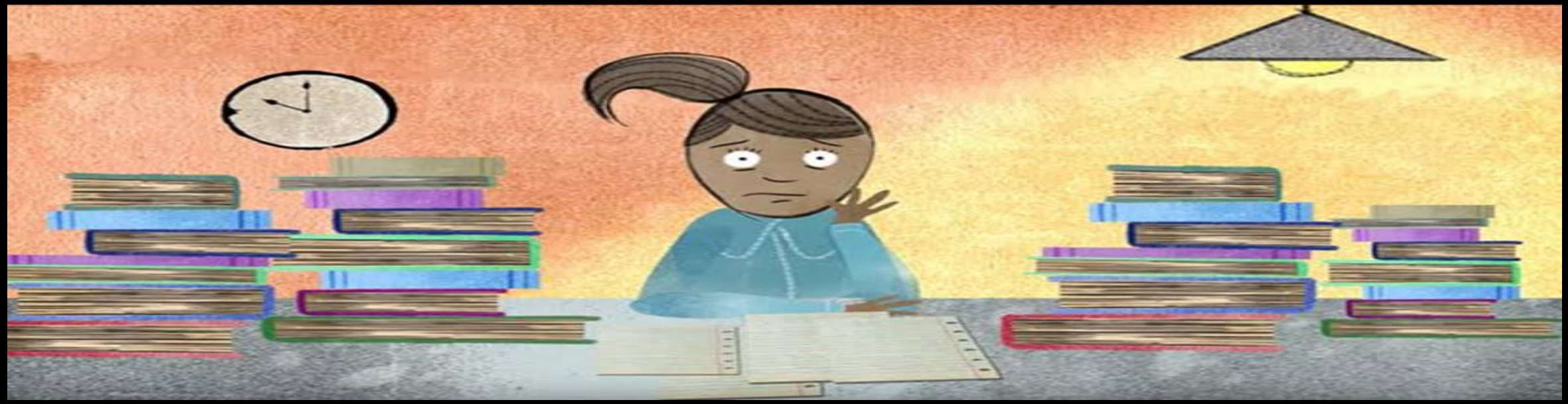

Dinlediğim konuyu ayrıntılı öğrenmek için başka kaynaklardan (kitap, internet vb.) yararlanmam lazım,

YAPIYOR MUYUM?

EVET

HAYIR

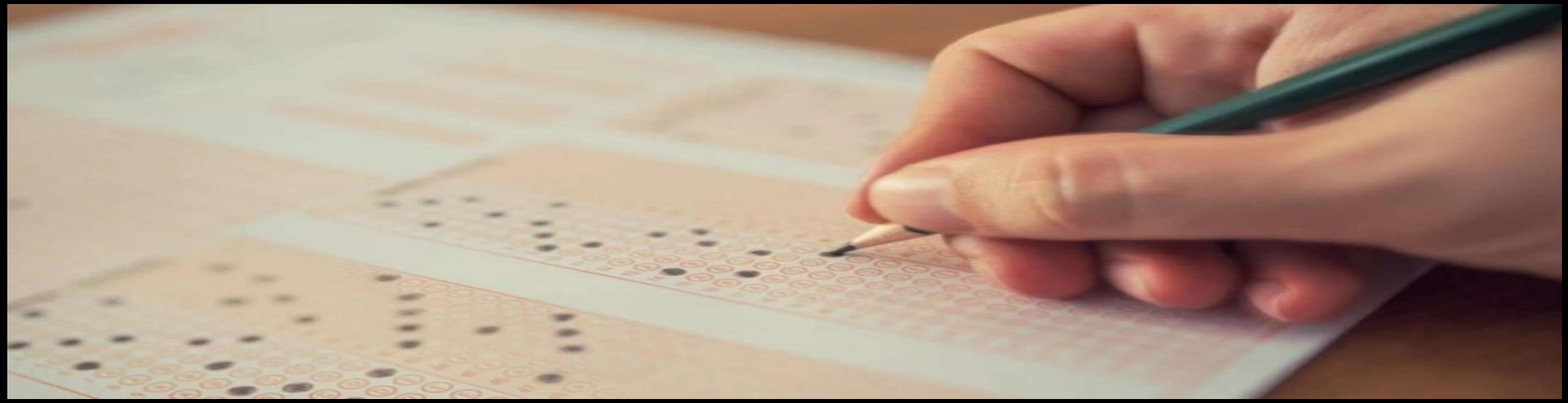

Test çözerken yanlış cevaplanan soruları neden yanlış yaptığımı araştırmam lazım,

YAPIYOR MUYUM?

EVET

HAYIR

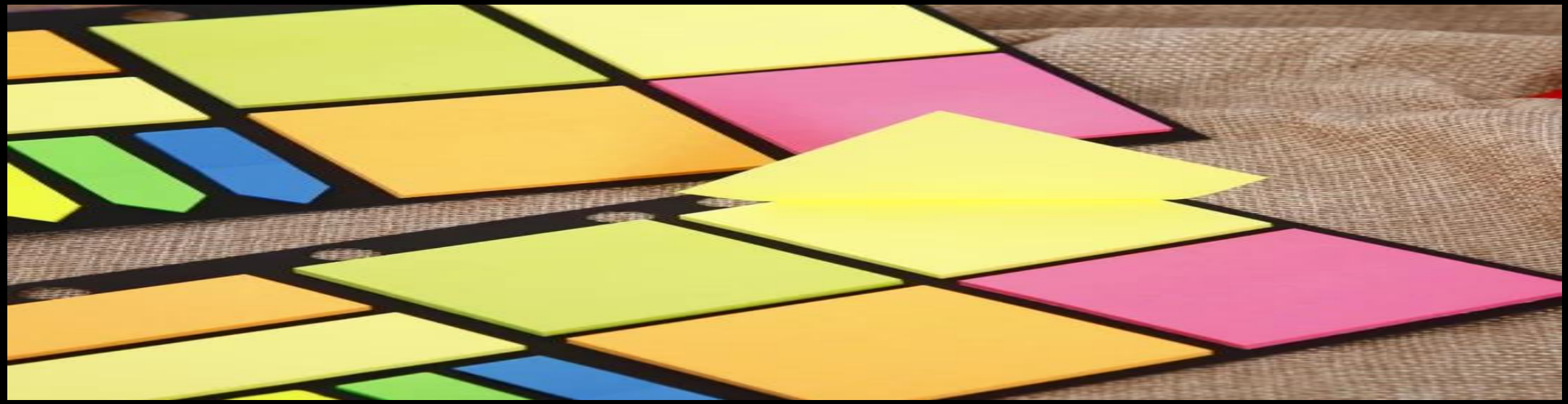

Çalışma ortamıma dersle ilgili hatırlatıcı notlar asmam lazım,

YAPIYOR MUYUM?

EVET

HAYIR

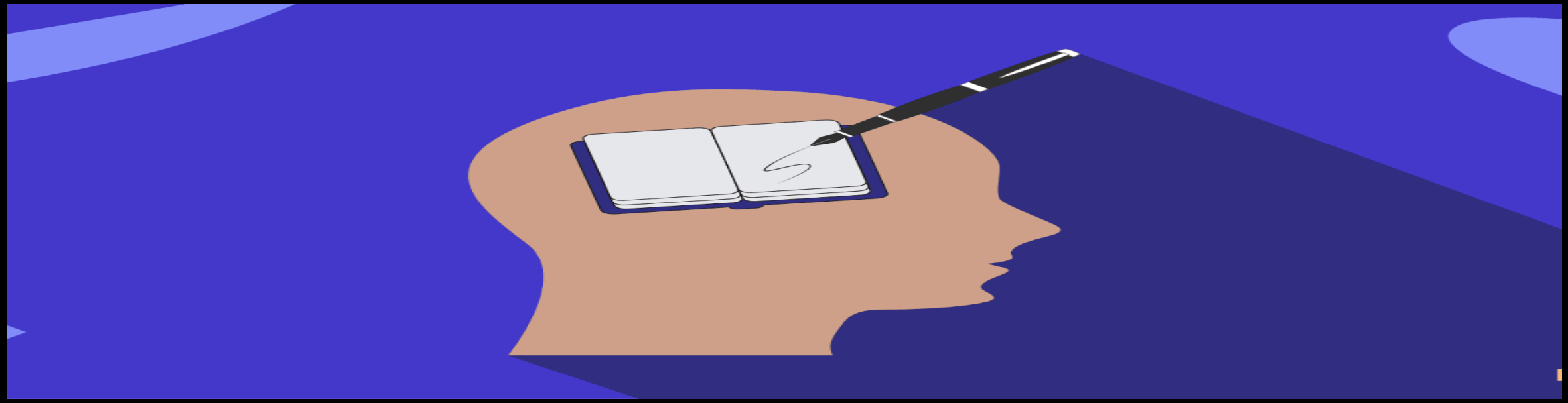

O gün işlenecek konuları okuyarak derse gelmem lazım,

YAPIYOR MUYUM?

EVET

HAYIR

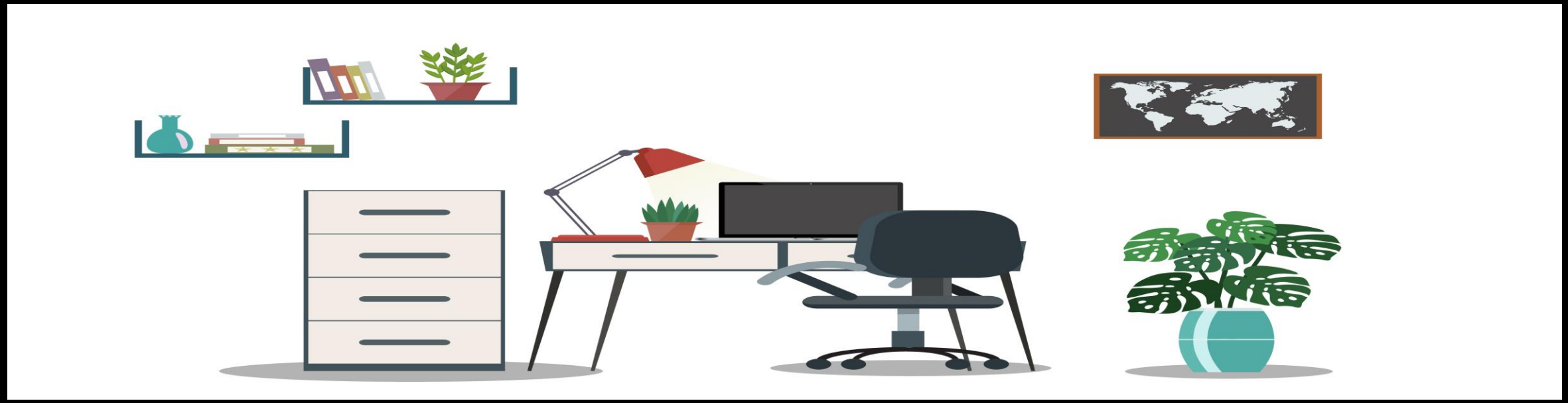

Her zaman masa üzerinde ve oturarak çalışmam lazım,

YAPIYOR MUYUM?

EVET

HAYIR

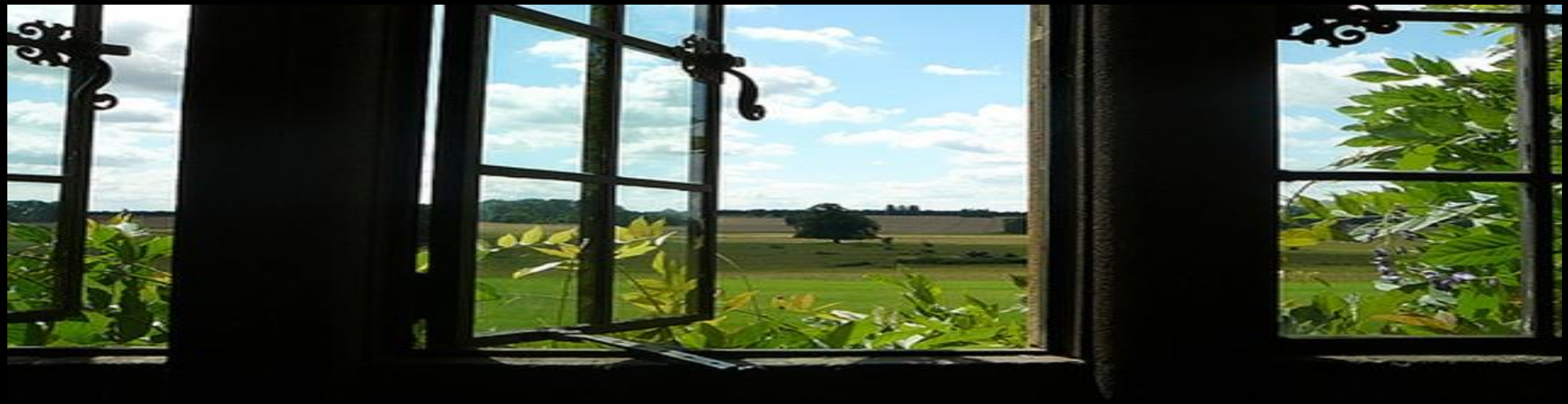

Çalışma ortamımı düzenli olarak havalandırmam lazım,

YAPIYOR MUYUM?

EVET

HAYIR

ETKINLIK SONA ERDI